УЧИМО МАТЕМАТИКУ

3–6 година

Илустрације **Флоранс Ланглоа**

Бенедикт Карбонеј

Математика за предшколце

Радна свеска

200 игара и активности за учење бројева и откривање математике

Креативни центар

CIP - Каталогизација у публикацији
Народна библиотека Србије, Београд

37.016:51-028.31

КАРБОНЕЈ, Бенедикт
Математика за предшколце : радна свеска / Бенедикт Карбонеј ; илустрације Флоранс Ланглоа ; [превела Снежана Радошевић]. - 1. изд. - Београд : Креативни центар, 2013 (Крагујевац : Графостил). - 127 стр. : илустр. ; 24 cm. - (Учимо математику : 3-6 година)

Превод дела: Metrnelle et Cie Mon Cahier avec plein d'activités Maths / Bénédicte Carboneill. - Тираж 3.000.

ISBN 978-86-7781-996-5
1. Ланглоа, Флоранс [илустратор]

COBISS.SR-ID 196706572

Учимо математику • **Математика за предшколце** • прво издање
© 2011 BORDAS/SEJER, Paris
Наслов оригинала (Titre original de l'oeuvre): *Maternelle et Cie Mon Cahier avec plein d'activités Maths*
Publiée par BORDAS, Paris
За издање на српском језику © Креативни центар 2013
Аутор: Бенедикт Карбонеј (Bénédicte Carboneill) • *Илустрације:* Флоранс Ланглоа (Florence Langlois)
Превела: Снежана Радошевић • *Уредник:* Свјетлана Петровић • *Лектор:* Ивана Игњатовић
Издаје: Креативни центар, Градиштанска 8, Београд, тел./факс: 011 / 38 20 464, 38 20 483, 24 40 659
За издавача: мр Љиљана Маринковић • *Тираж:* 3.000 • *Штампа:* Графостил, Крагујевац

УЧИМО МАТЕМАТИКУ

3–6 година

Математика за предшколце

Радна свеска

Ова радна свеска припада

.....

Бенедикт Карбонеј

Илустрације
Флоранс Ланглоа

Креативни центар

Садржај

Четири области:

Бројеви и рачунање | Облици и величине | Сналажење у простору | Запажање и логика

	Млађа узрасна група: 3 до 4 године	Средња узрасна група: 4 до 5 година	Старија узрасна група: 5 до 6 година
Бројање до 3 / до 5	4	5	6
Разликовање облика	7	8	9
На – испод	10	11	12
Бројање до 4 и 5 / од 5 до 8 / до 10	13	14	15
Упоређивање величина	16	17	18
Бројање од 5 до 8 / од 8 до 12 / до 30	19	20	21
Цртање геометријских облика	22	23	24
Читање и писање бројева од 1 до 3 / од 1 до 5	25	26	27
Испред – иза	28	29	30
Читање и писање бројева од 4 до 6 / од 5 до 8 / од 6 до 10	31	32	33
Разврставање према величини	34	35	36
Читање и писање бројева од 6 до 8 / од 8 до 10 / од 10 до 20	37	38	39
Препознавање геометријских облика	40	41	42
Препознавање малог броја објеката	43	44	45
Поред – у	46	47	48
Сабирање	49	50	51
Упоређивање маса	52	53	54
Одузимање	55	56	57
Изнад – испод	58	59	60
Дељење	61	62	63
Унутра – споља	64	65	66
Решавање проблема	67	68	69
Разврставање према маси	70	71	72
Прављење скупова	73	74	75
Затворена линија – отворена линија	76	77	78
Више – мање	79	80	81
Лавиринт	82	83	84
Пребројавање чланова скупа	85	86	87
Упоређивање и разврставање према садржају	88	89	90
Низ бројева	91	92	93
Читање и попуњавање табеле	94	95	96
Бројање два по два	97	98	99
Сналажење на квадратној мрежи	100	101	102
Повезивање тачака	103	104	105
Лево – десно	106	107	108
Онолико колико	109	110	111
Откривање правила	112	113	114
Игре запажања (1)	115	116	117
Игре запажања (2)	118	119	120
Логичке игре (1)	121	122	123
Логичке игре (2)	124	125	126
Игра рачунања	127	127	127

АНА И ЛУКА НА РАСПУСТУ

Ана и Лука провешће распуст на селу, код деке и баке.
Прати их у њиховим авантурама!

Ана има 4 године. Она је девојчица која веома воли да једе и луда је за бака Ружиним колачима.

Лука има 6 година. Он је веома радознао и нада се да ће на имању пронаћи скривено благо.

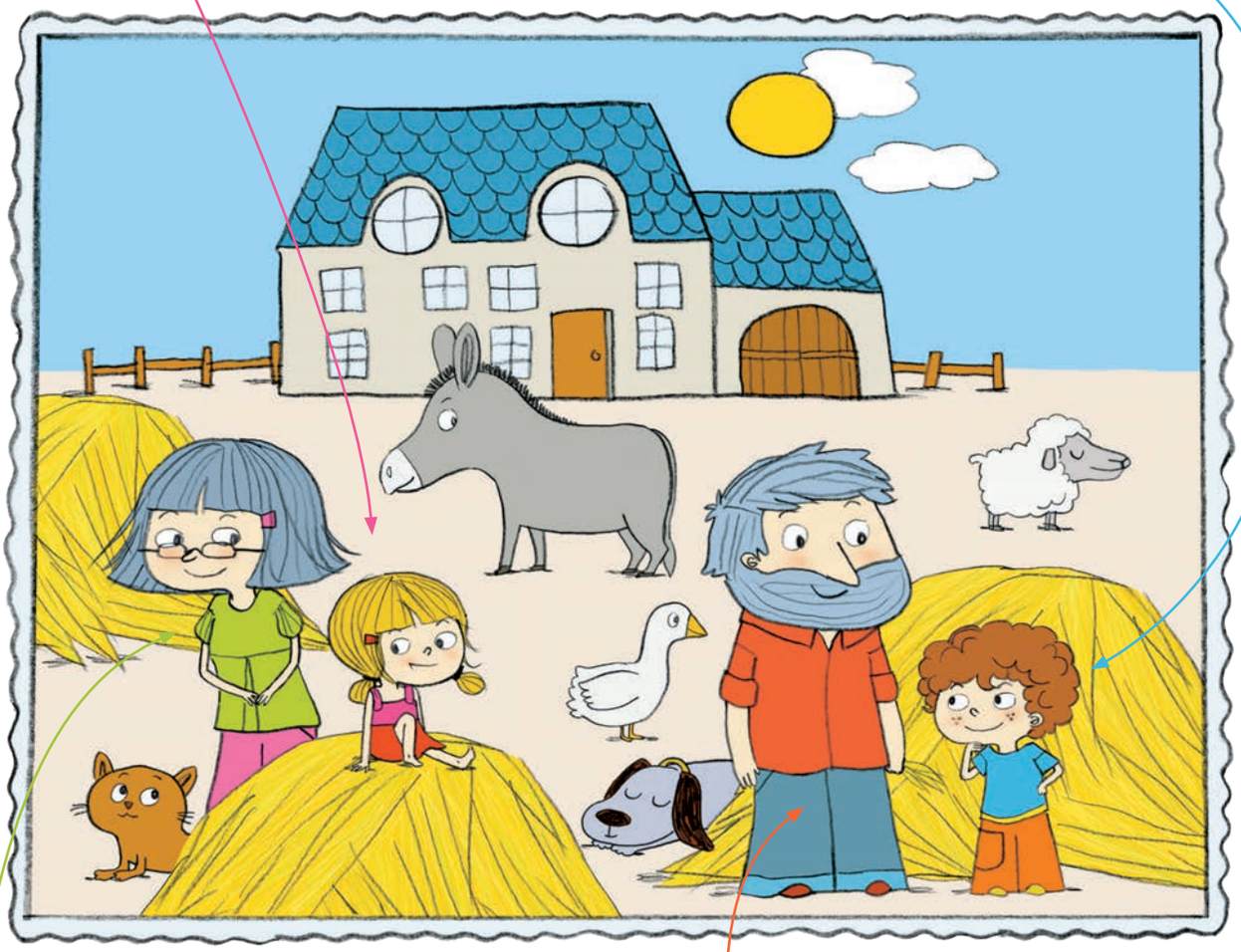

Бака Ружа је бака која се бави спортом. Она највише воли да вози бицикл и да припрема лепа јела.

Дека Бане је деда који је увек врло запослен. Он обрађује свој повртњак, бави се ситним поправкама, али увек проналази времена за партију карата.

Не треба заборавити ни мачку **Цицу**, ни њеног другара пса **Луњу**.

Ниво: млађа узрасна група

ДОБРО ДОШЛИ НА СЕЛО!

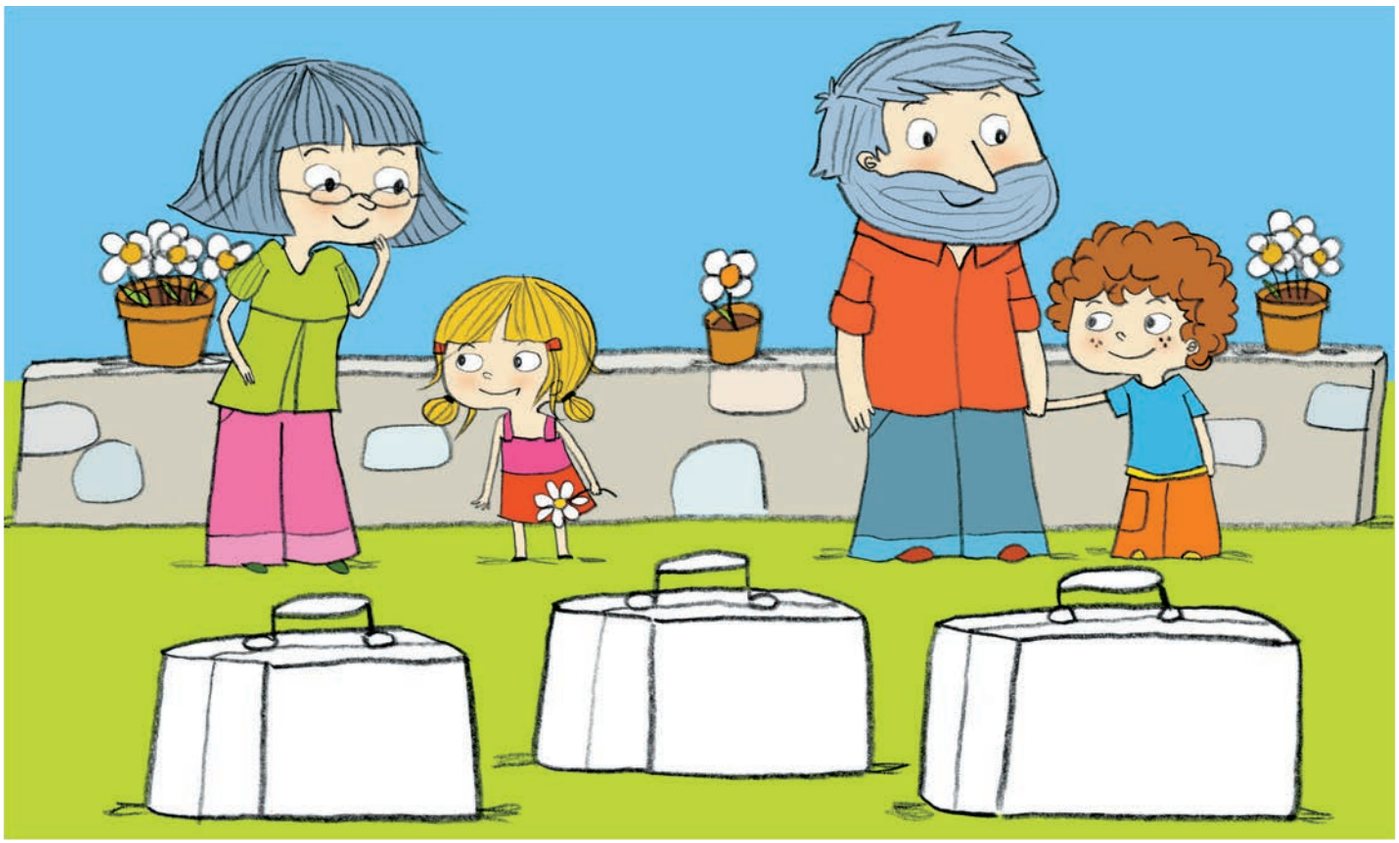

Лука и Ана дошли су да проведу распуст код бака Руже и дека Банета. Колико кофера имају? Изброј их и обој.

Деца су понела са собом своје омиљене играчке.

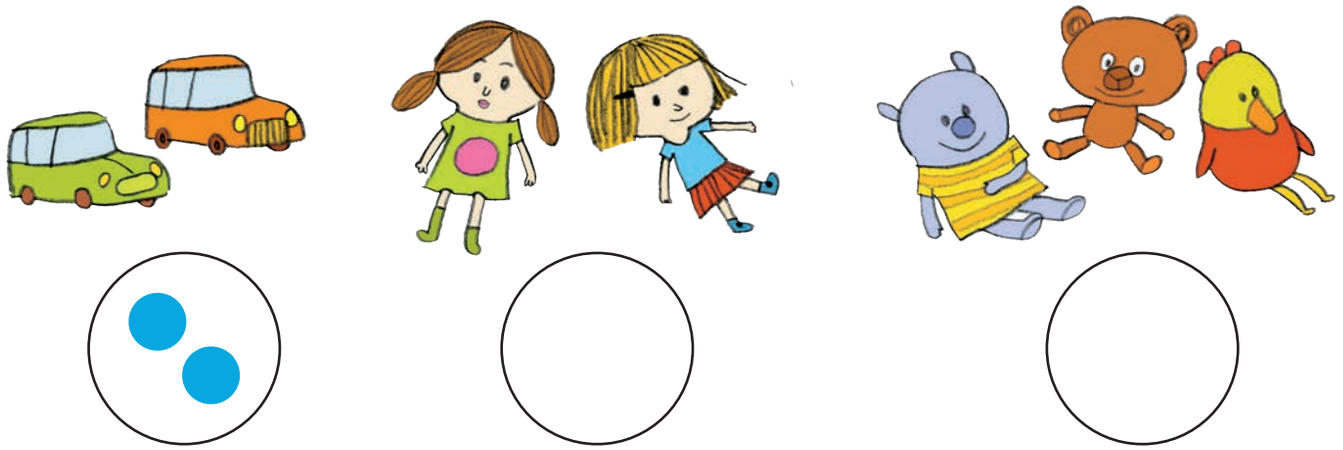

Преброј их и нацртај онолико тачака колико има играчака, као што је започето.

КОКОШКА НА ОГРАДИ

Ана и Лука једва чекају да виде кокошињац.

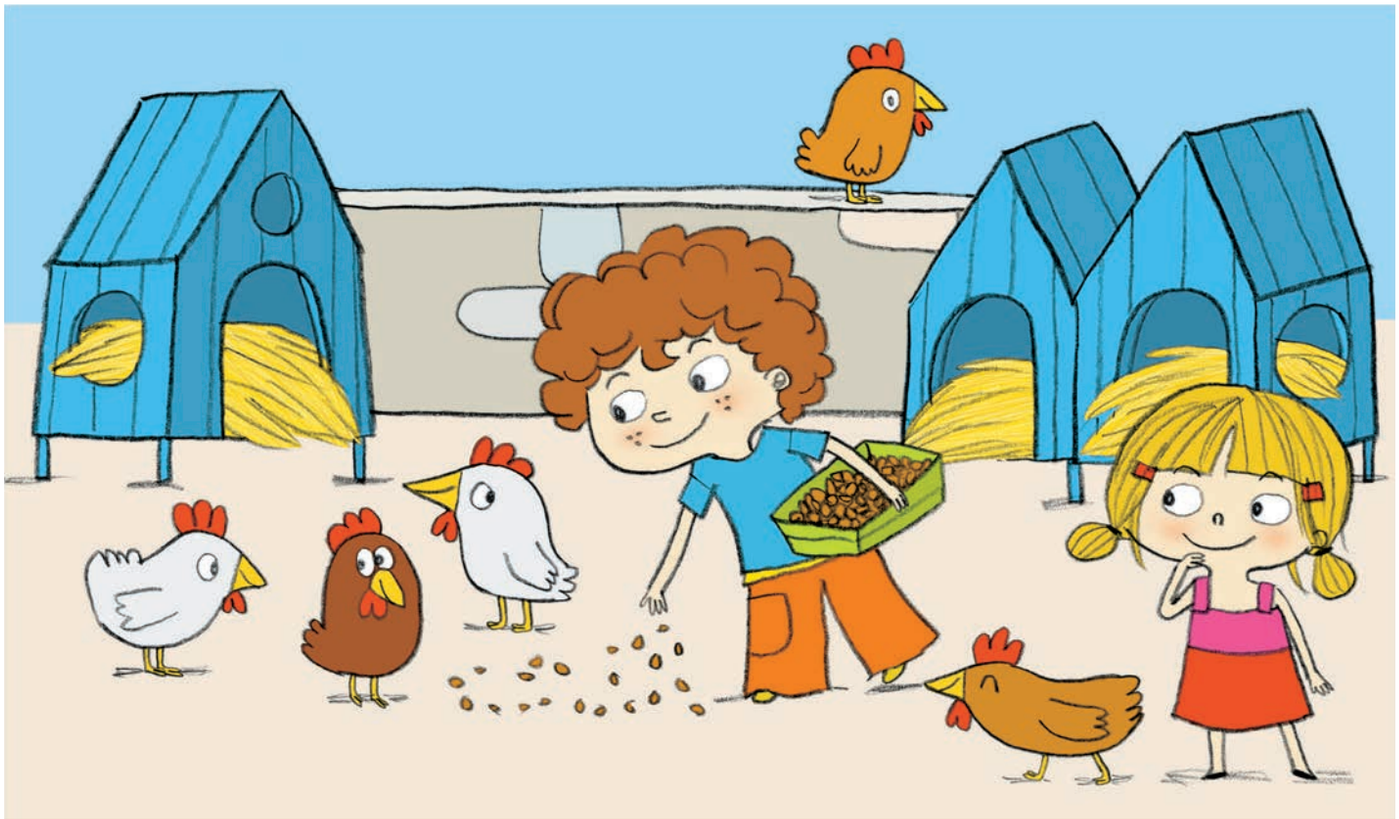

Изброј кокошке и обој квадратић с тачним решењем.

1	2	3	4	5

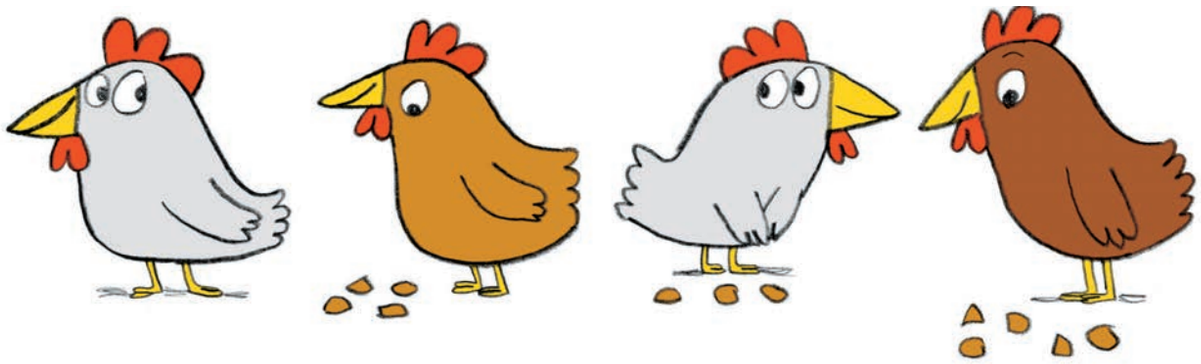

Заокружи кокошку пред којом су **3** зрна за кљуцање.

Ниво: старија узрасна група

СТАНИМО У РЕД!

Ана није приметила да је прати породица Пачић.

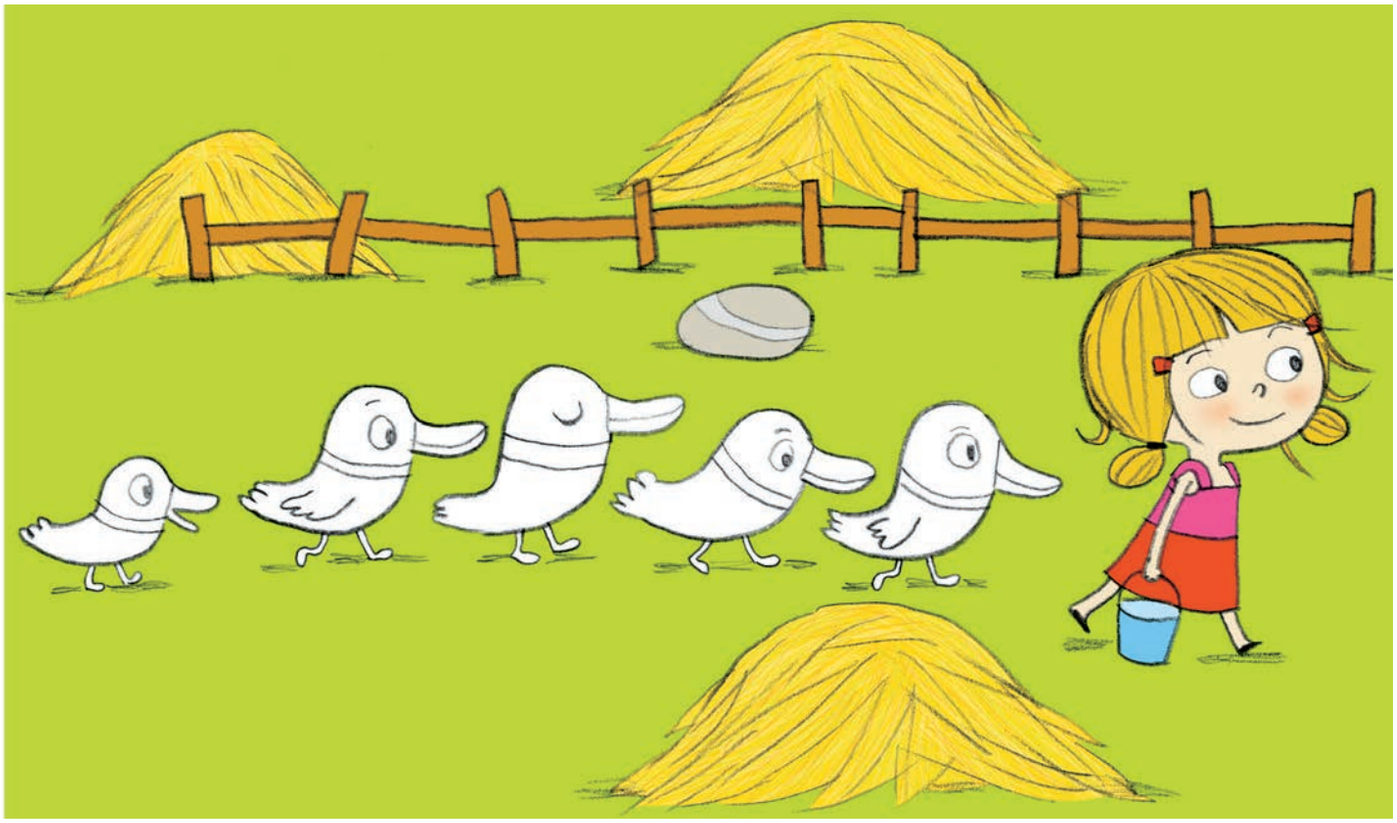

Обој пачиће. Колико их има? Заокружи тачан број.

1 2 3 4 5

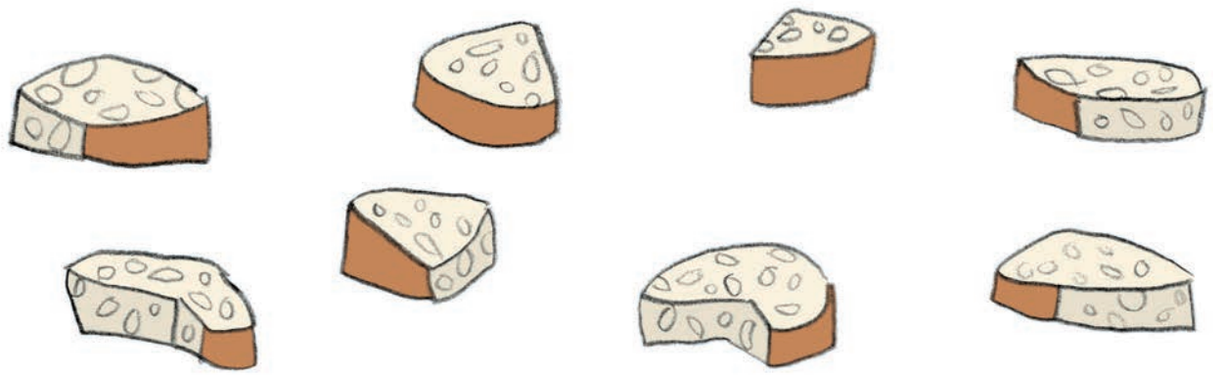

Лука је донео хлеб паткама. Заокружи **5** кришки хлеба.

СВЕ СЕ ОКРЕЋЕ!

Дека Бане и бака Ружа живе у веома лепој кући.
Видиш ли кругове на цртежу? Означи их крстићем.

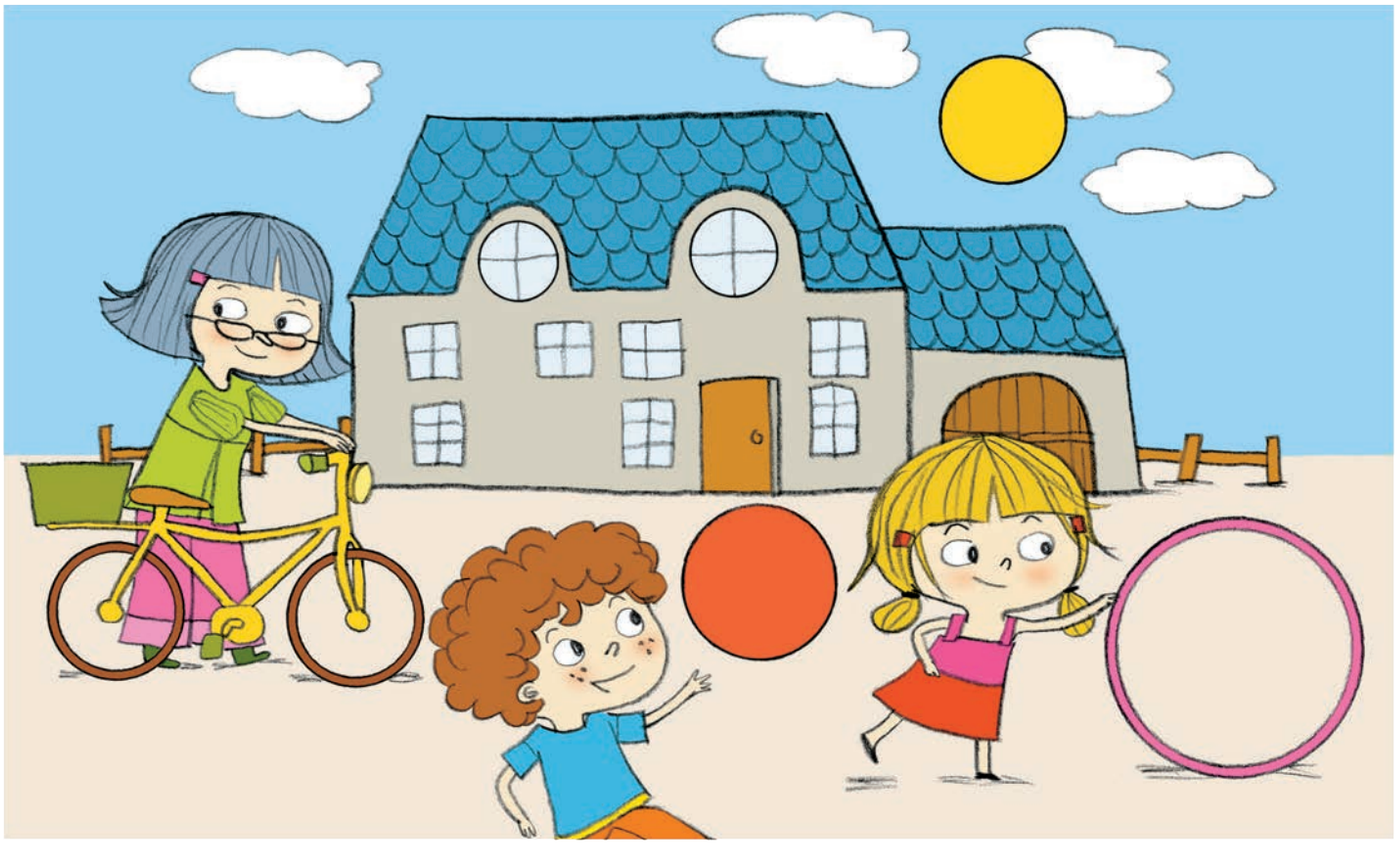

Повуци линије и доврши цртеж точкова бака Ружиног бицикла.

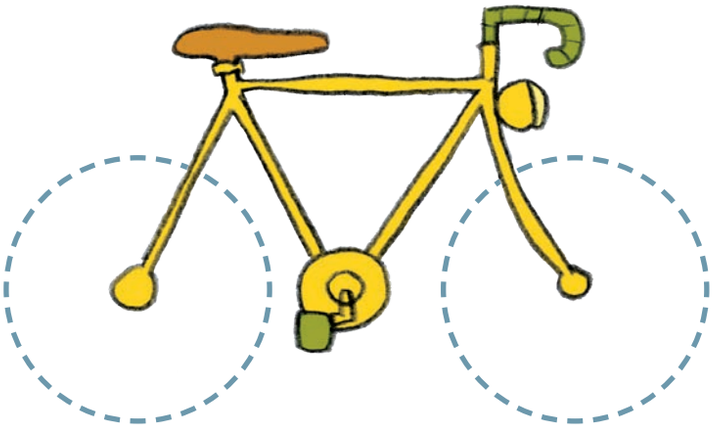

Ниво: средња узрасна група

КАО РИБА У ВОДИ

Рибе у рибњаку праве необичне мехуриће.
Обој округле мехуриће у плаво, а остале у зелено.

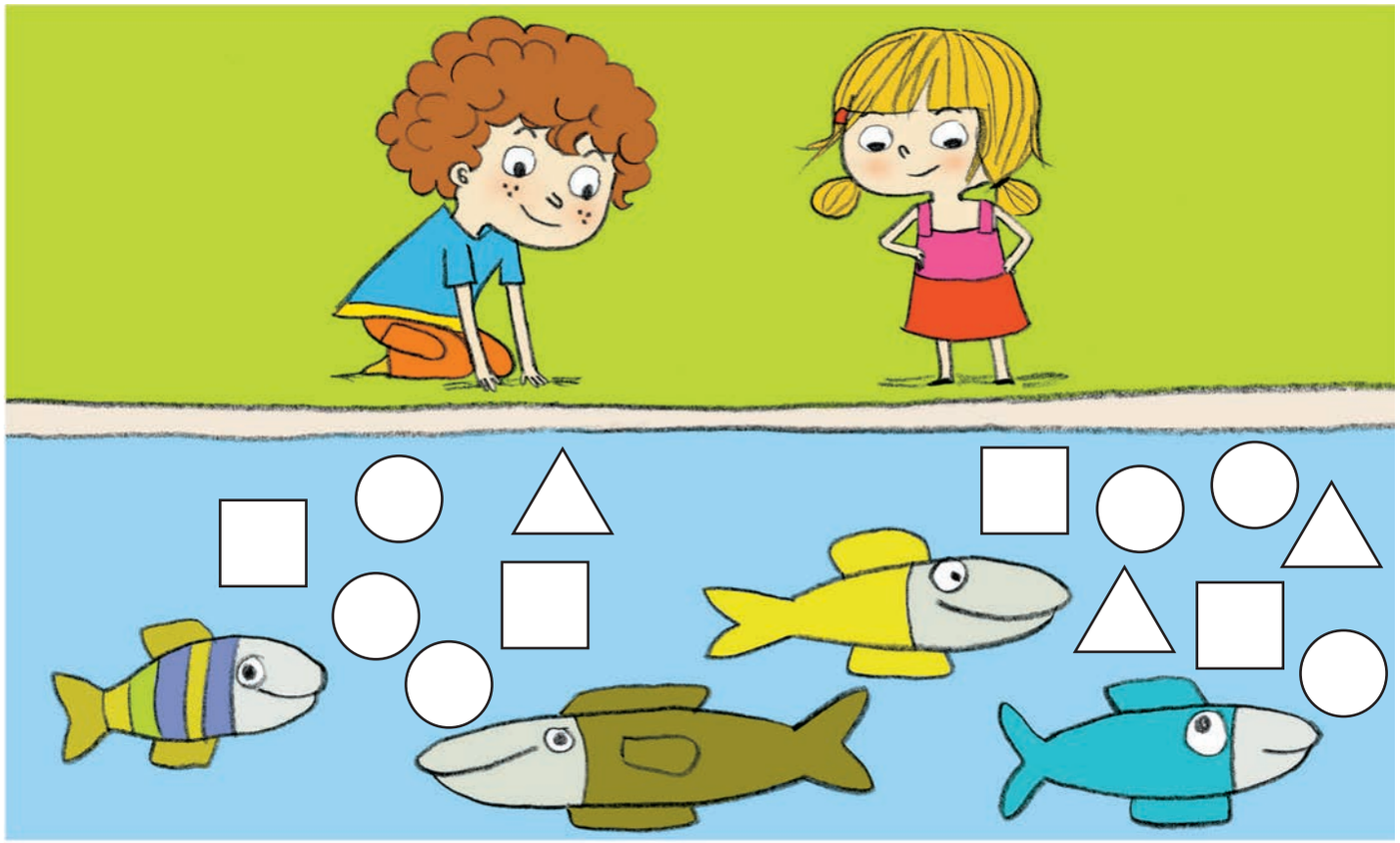

Повуци линије преко цртица и добићеш мехуриће.

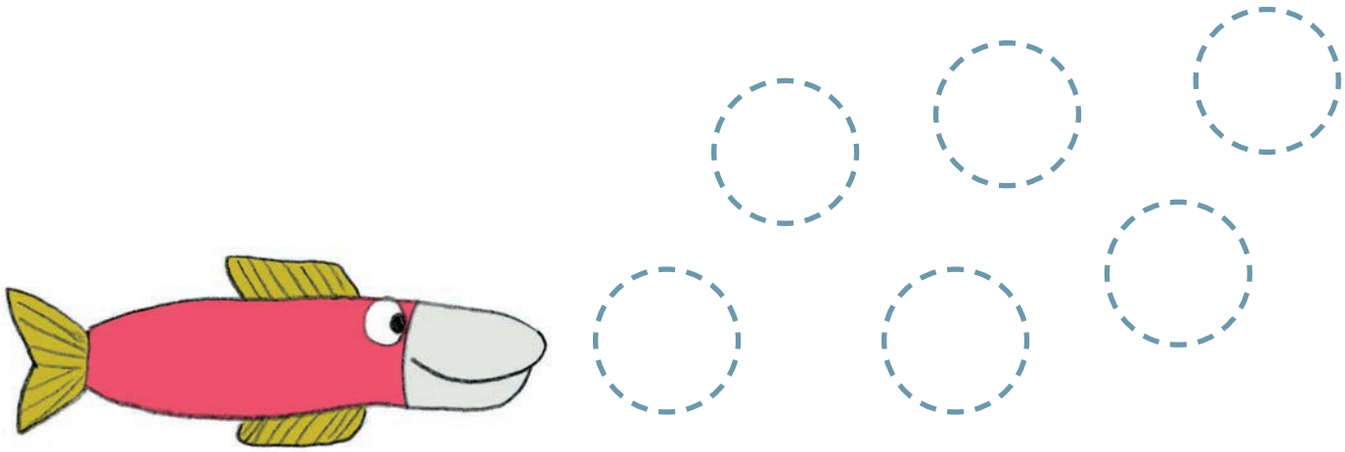

ПРАВИ ПУТ

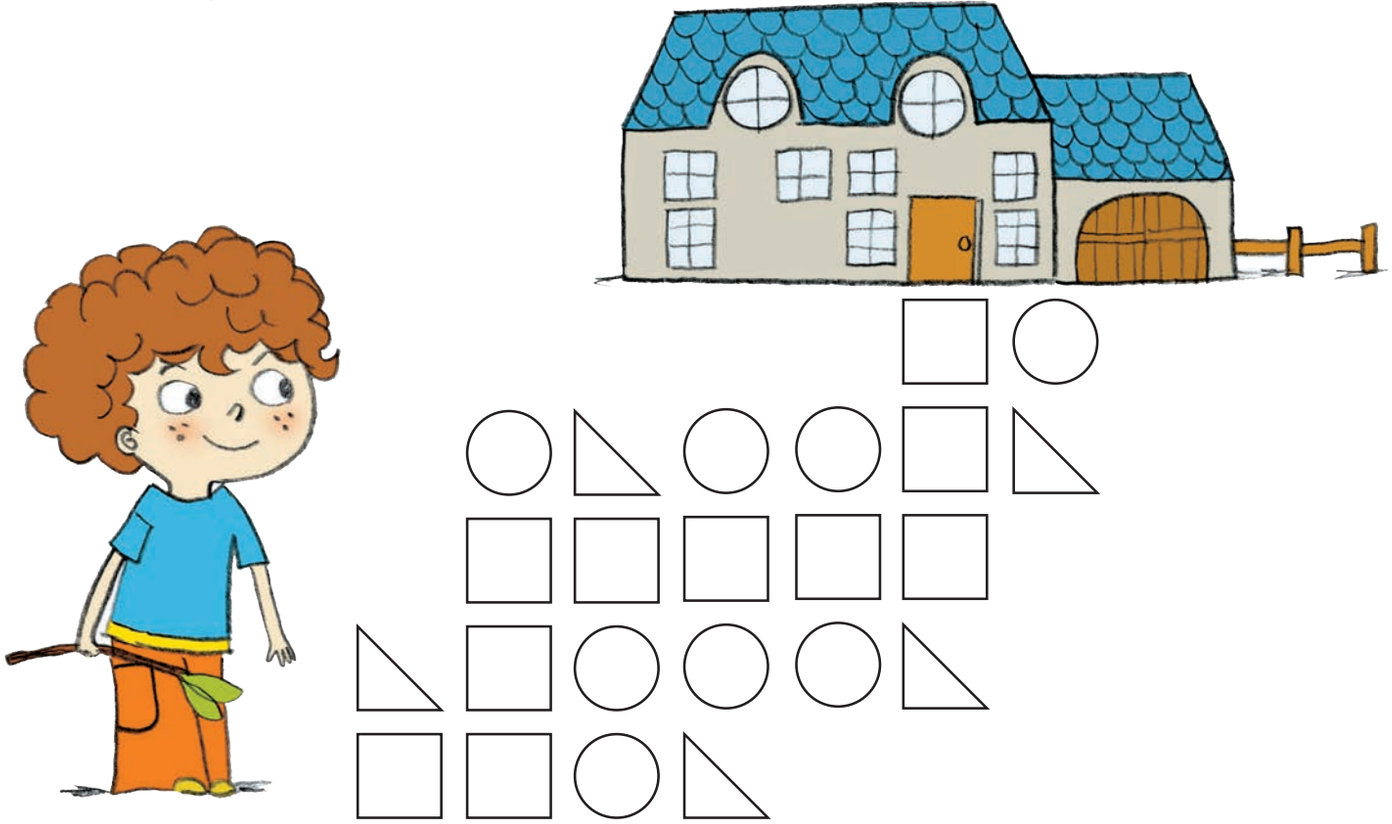

Да би дошао до куће, Лука мора да иде путем од квадратних плоча. Обој их у црвено.

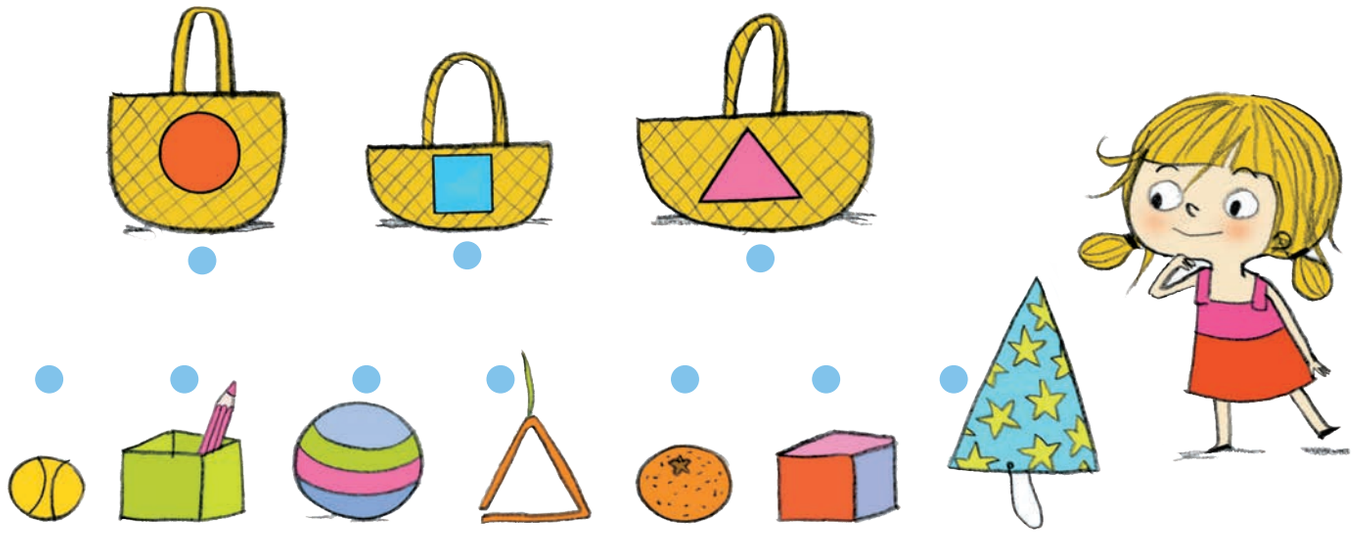

Помози Ани да распореди предмете према њиховом облику. Повежи сваки предмет са одговарајућом корпом.