Страница за родитеље

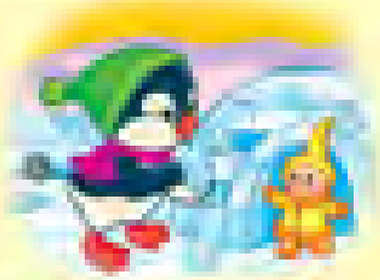

Како користити књигу?

У овој књизи деци су сви основни типови логичких задатака прилагођених детету у млађем школском узрасту. На свакој страници налазе се по један задатак. Препоручује се да решавање задатака протиче у весеној атмосфери. Интересовање је само по себи најбоља мотивација.

Радећи са децом, не покушајте да, дајући му упутства да размисли, прочита, и вежба своје вештине. Наступа да дете шта више размишља могао, да увиди логику решења, образложи своје одговоре. Могуће је да дете неће дати очекивани одговор. Не исправљајте га, дајте детету шансу да образложи своје становиште. Ако му пође за руком да своју варијанту одговора логично образложи – похвалите га и помозите му да дође и до другог тачног одговора.

После завршене вежбе, књигу склоните. Материјал за учење: књигу, коментаре и игре, не треба сложити да му буду на располагању. Иначе ће их деца истурити и изгубити интересовање.

Мотивација и учење

У школи Ваше дете треба мотивације које би вам помогле да одржавате детаљно интересовање за вежбања. Када уради задатак или одговори и на питања наставнику при крају часа. А ваша требате овој књизи додати учењу у виду велика награда – три звезде звездице.

У сваком изразу „Шаљете сладе питуљаке", треба Ваше стрелице на исправно су прикажане фигурама и за ваше дидактичке материјале за вежбања. У овој књизи приложене су игре „Геометријске фигуре" и „Сложе по узору".

За игру „Сложе по узору", набави и прикажите свој из ранчића, па предложите детету да сами сложе по узору. Тврдити са дететом коментаре са на слици стимите у ранчићу добијете неку слику.

Игре „геометријске фигуре и их својства"

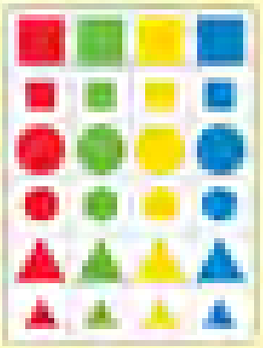

При игри треба и користити картонске ранчиће по индивидуалним помоћима. Добијете 24 карте са геометријским фигурама.

За игру су потребне 2/4 особе. Карте набави промешајте, баците се и ставите на рибају на сто лицем горе. Прва играч узима било коју карту и окреће је лицем горе. Решава да ли на тој карти постоји жути квадрат. Следећи играч бира неку другу карту, окреће је и гледа има ли фигура на тој карти исту заједничку особину боја, облик, величину с фигуром на претходној карти. Другим речима, да ли на извученој карти има жуте квадрат, или бело која жута фигура, или бело која велика троугаона фигура, играч ће ту карту сложити на претходну (као домино). Ако нема ниједне заједничке особине с претходном картом, играч сву карту задржава за себе. Победник је онај ко на крају игре има највише карата.

Одговори и објашњења задатака

Овде Ваше имате само одговоре на кратке задатке, на дугачке задатке одговоре могу одговарати без проблема.

Волшебный круг 1

1. Сакриј се тужно и весело лице, кренем тамо-четворо лице треба да буде весело, а лице тужно.

2. Стрелица се сама пре помера за 90°; треба сама на четвртом месту треба ваздухе круг са стрелицом окренутом удесно, а у петом кругу стрелица треба да буде окренута налево.

4. Уместо неку сакриј се две особине – облик фигуре и број круговаба. У неку се сакриј квадрат и круг, са на четвртом месту треба да буде круг, а на петом квадрат. У свакој сваској фигури број

Вежбање број 1. Логички низови

1

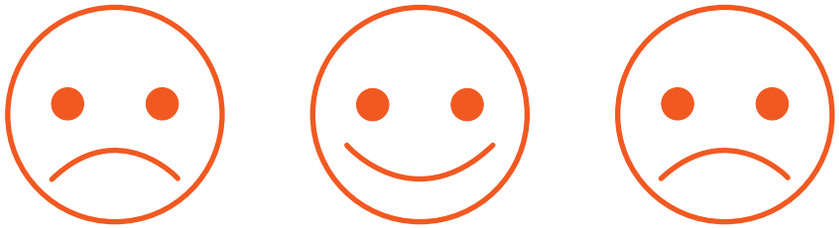

2

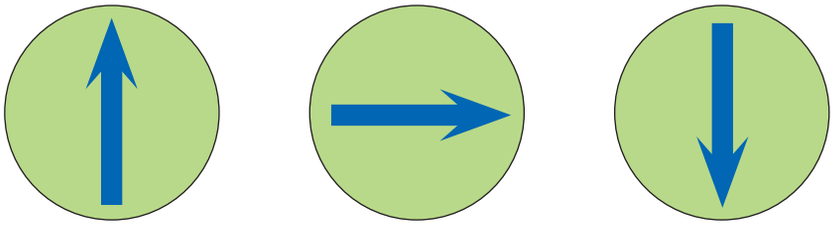

3

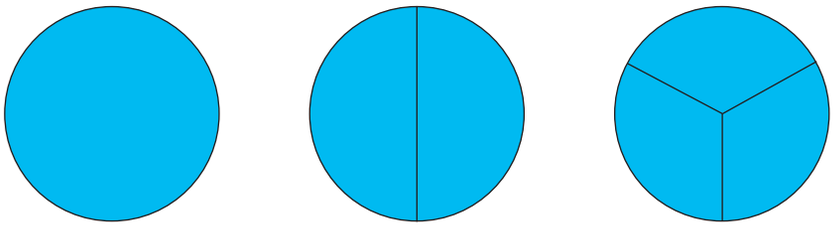

4

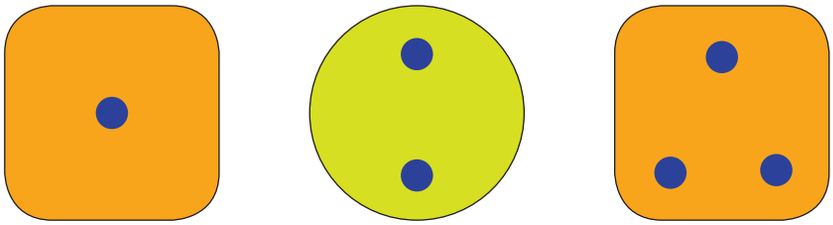

5

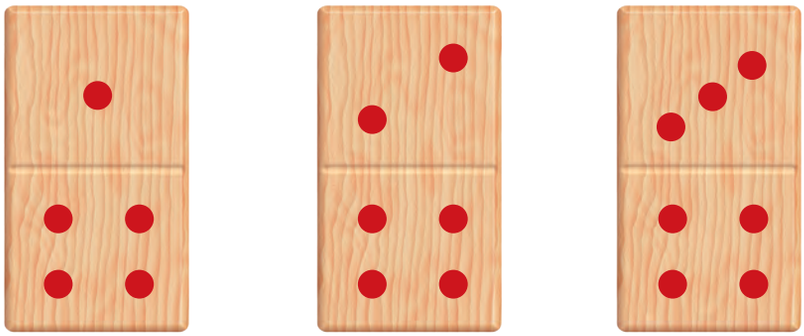

Сваки од ових логичких низова чува по једну своју тајну. Открij је и доцртај у сваком реду по још једну фигуру. Објасни зашто треба баш тако цртати. Опробај се и на папиру – нацртај по још једну фигуру за сваки низ.

место за налепницу

Вежбање број 2. Магични квадрати

1

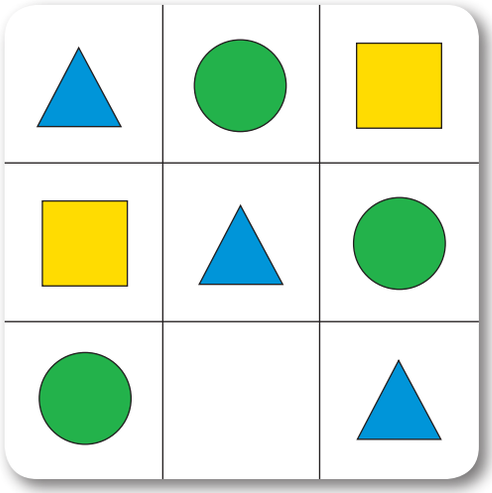

2

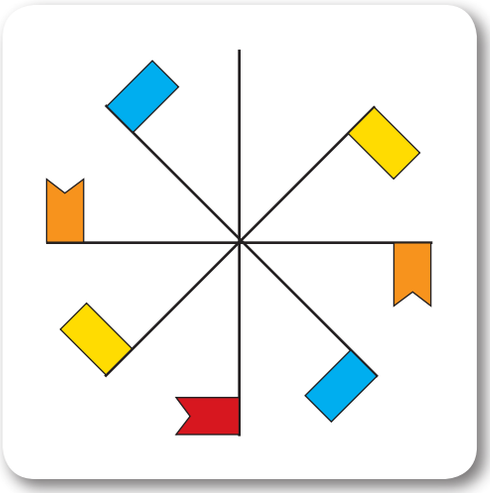

3

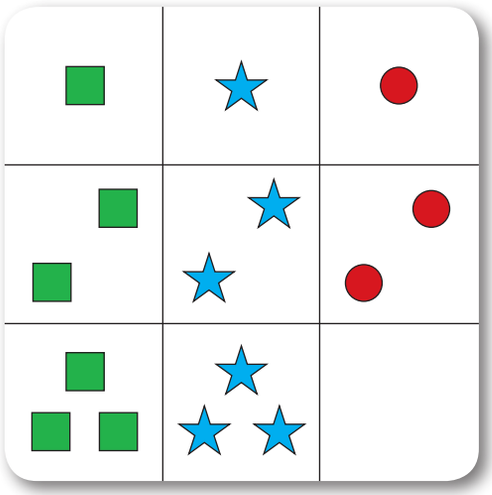

4

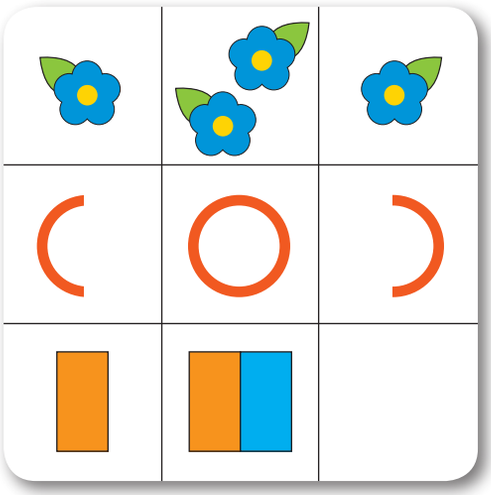

5

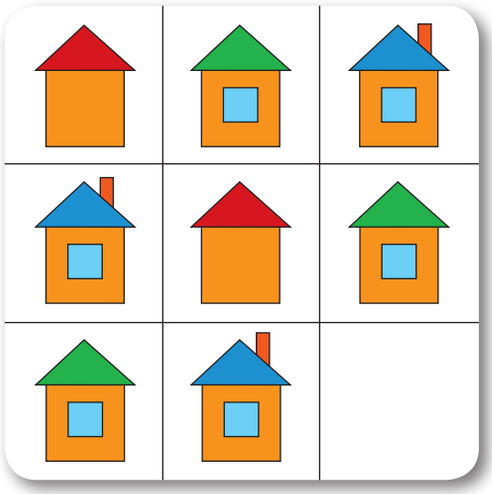

6

2	0	1
0	1	2
1	2	

Овакве задатке називамо „магични квадрати“ зато што сваки крије једну загонетку. Покушај да откријеш тајне ових магичних квадрата и попуни празна поља. Објасни зашто баш тако треба.

место за налепницу

Вежбање број 3. Збирни појмови

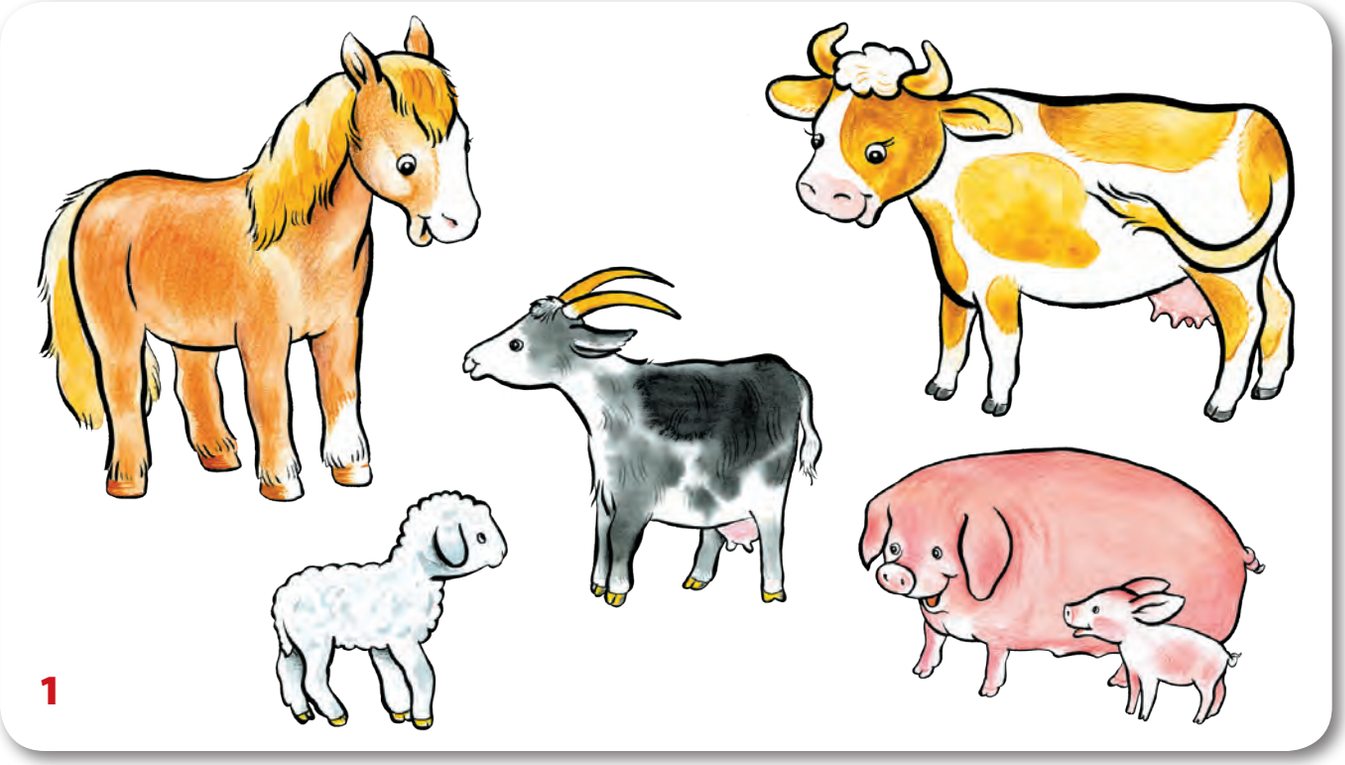

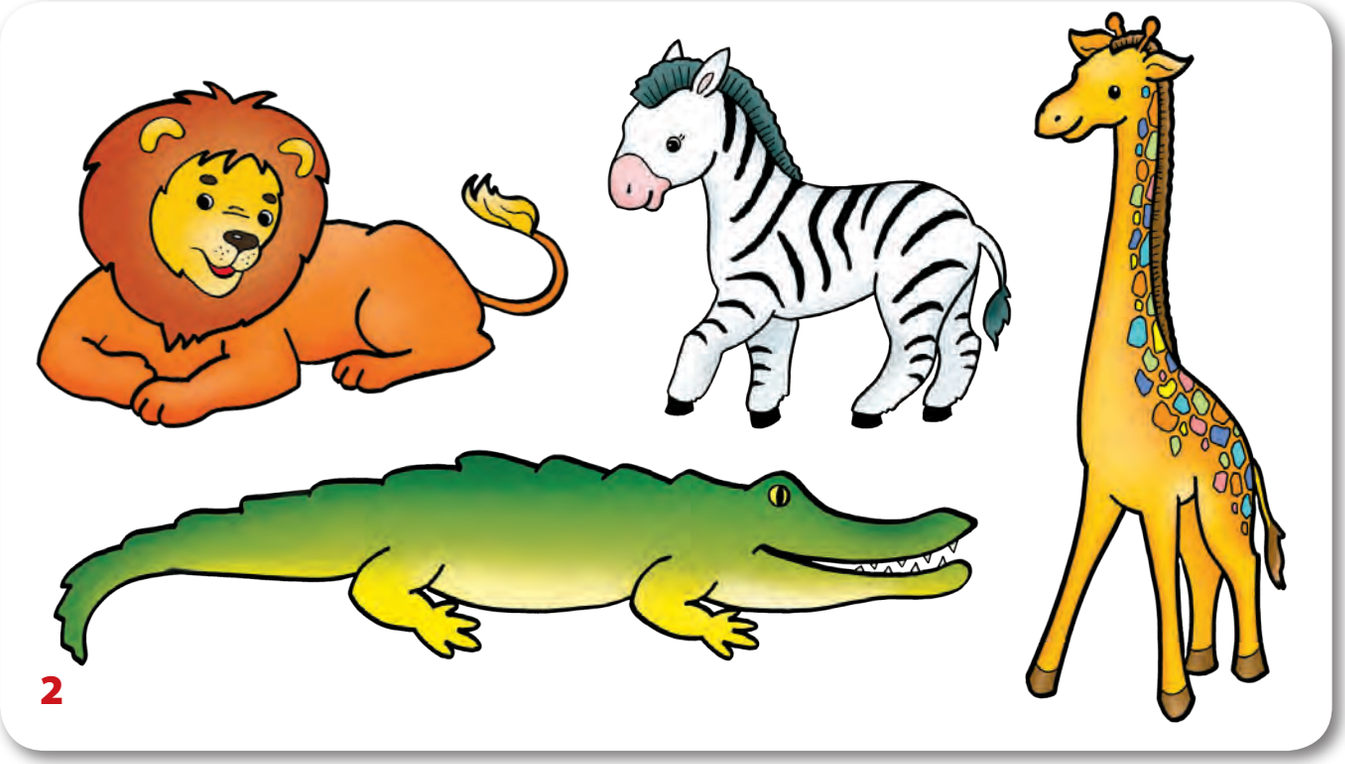

Како се једном речју назива све што видиш на овој слици? Који збирни назив можемо дати свим животињама на горњој слици? А на доњој слици? Шта мислиш зашто се домаће животиње зову „домаће“? Именуј све животиње са слике. Где живе лав и жирафа?

место за налепницу

Вежбање број 4. Пронађи два иста

Пронађи два иста Снешка Белића и повежи их линијом. Потруди се да линију повучеш тако да не додирне ниједног другог Снешка Белића. Кажи по чему се други разликују од та два Снешка Белића. Изброј колико њих гледа на леву страну. Колико их гледа надесно?

место за налепницу

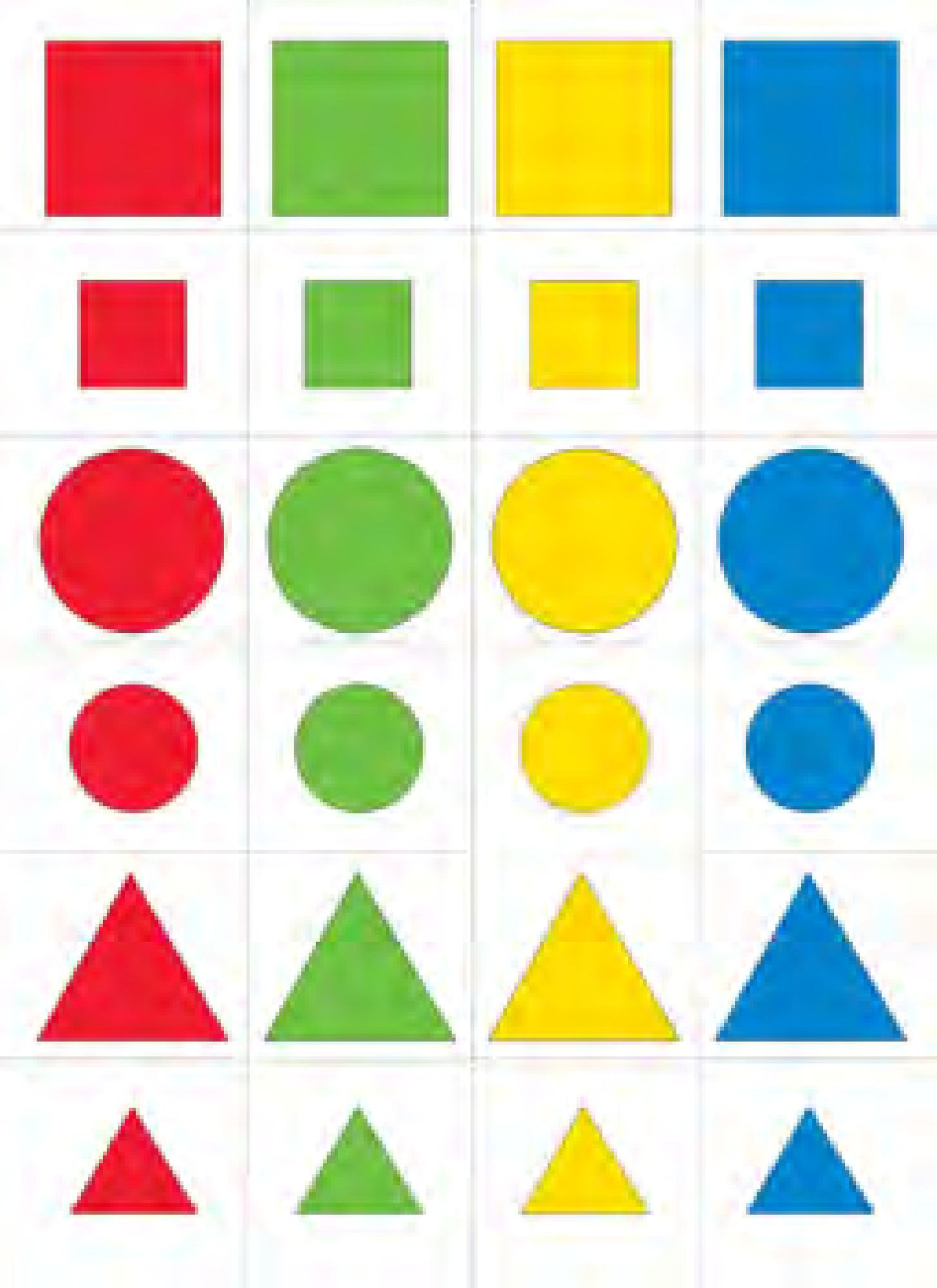

Сложи узорак

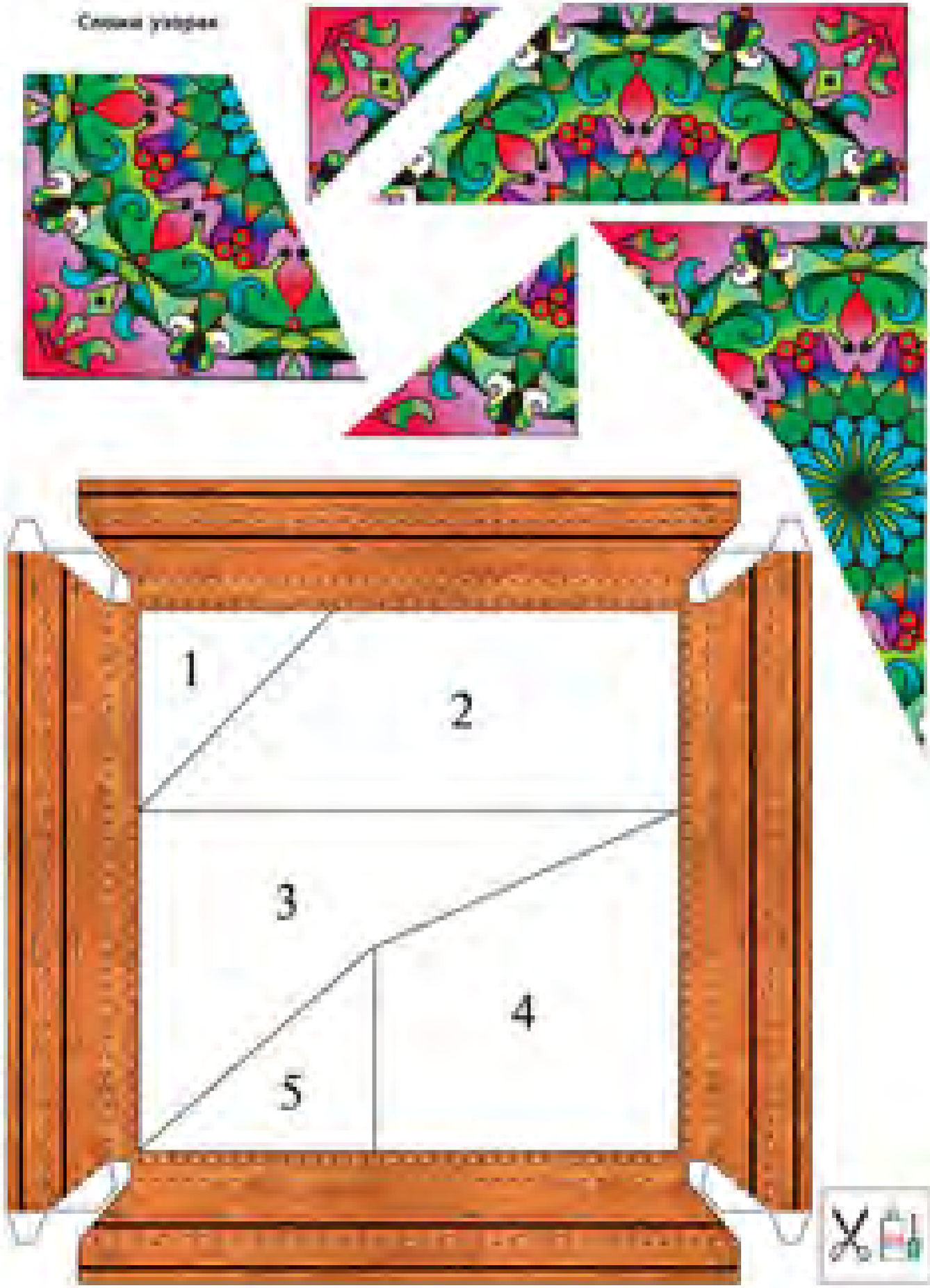

Вежбање број 5. Пронађи разлике

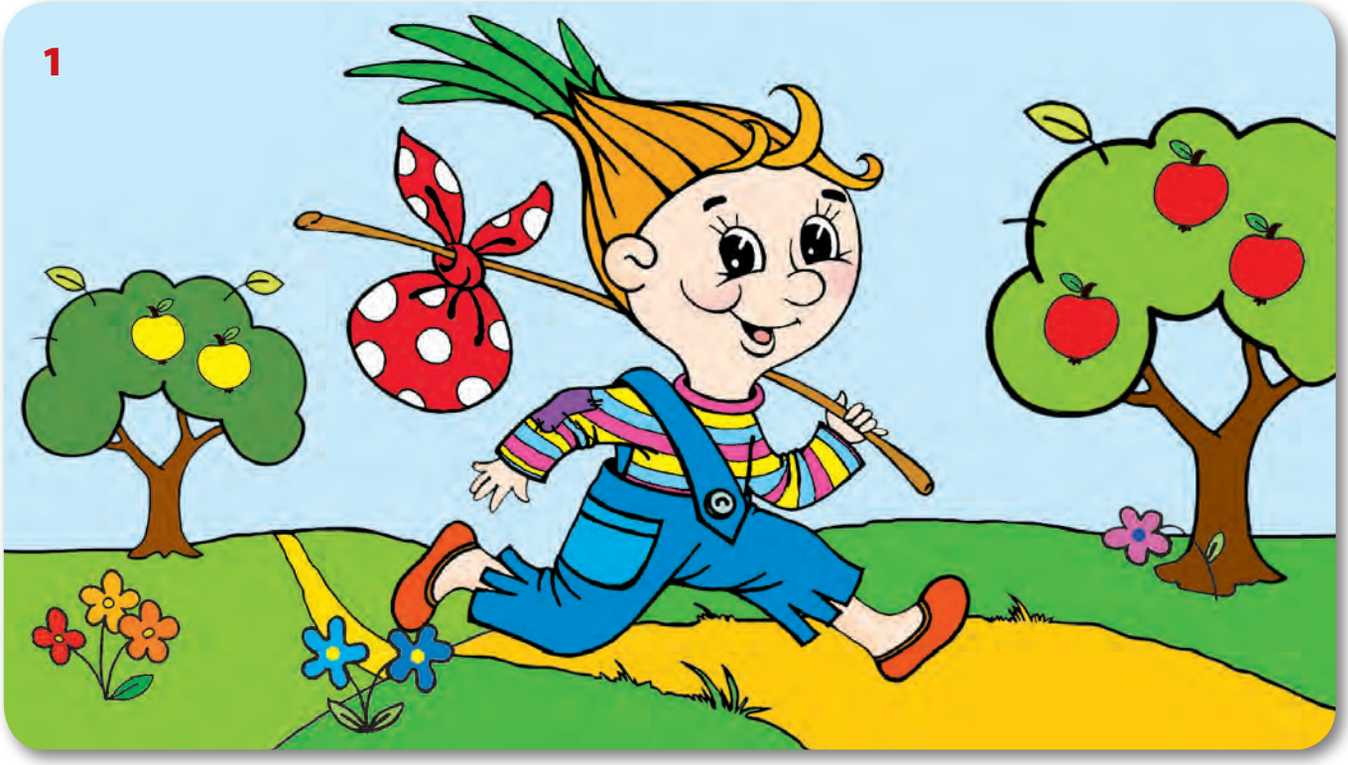

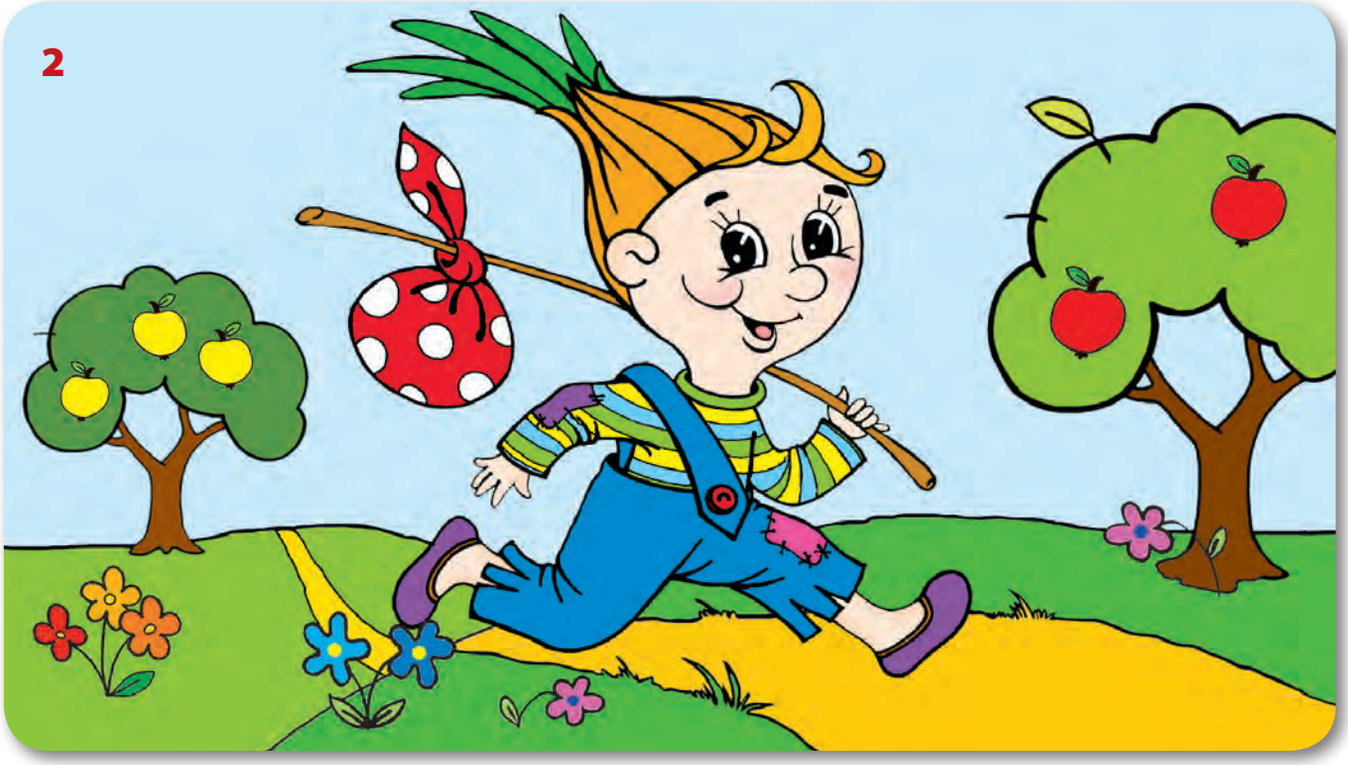

Између ових двеју слика има 8 разлика. Покушај да их пронађеш. Изброј колико има жутих јабука на горњој слици? А на доњој слици? Колико укупно има жутих јабука на обе слике? Колико укупно има црвених јабука? Којих јабука има више?

место за налепницу

Вежбање број 6. Шта се променило?

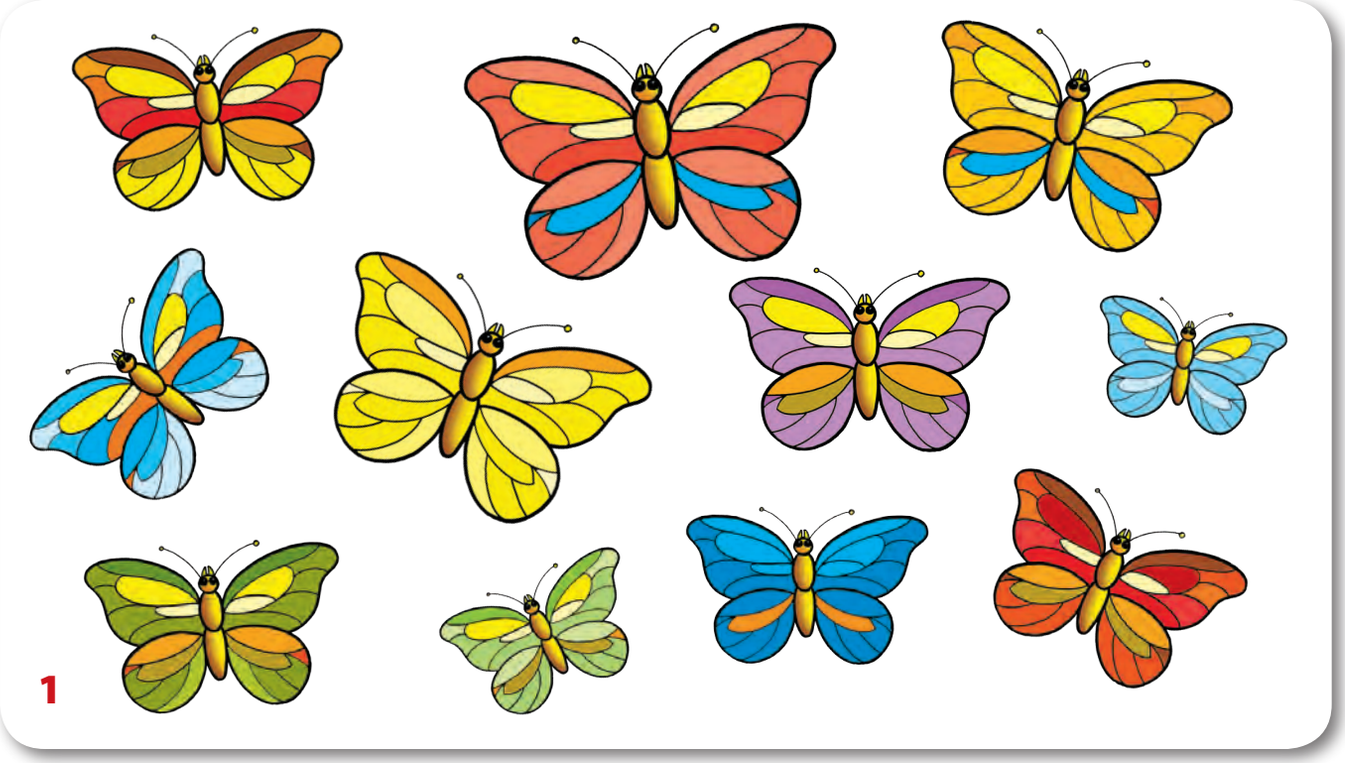

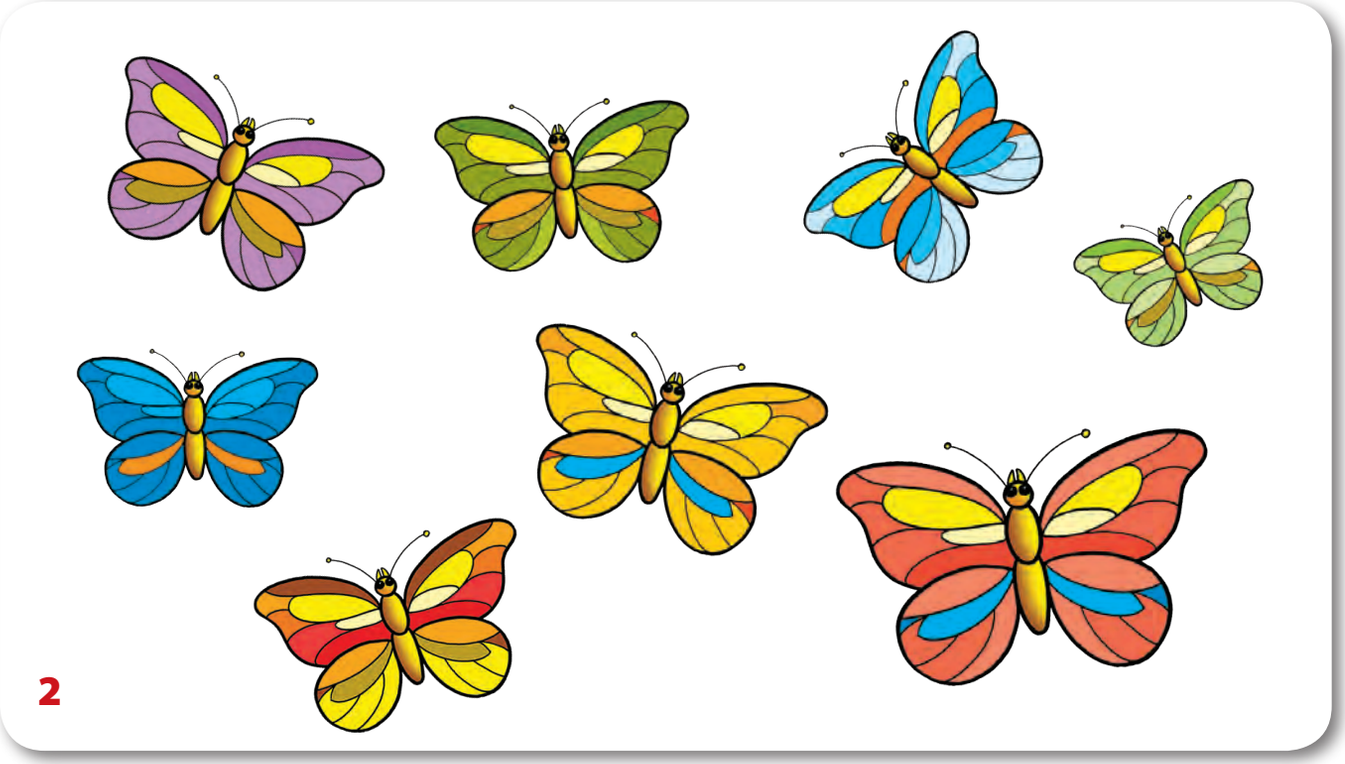

Упореди ове две слике. По чему се горња слика разликује од доње? Где има више лептирова? Где има мање? Који лептирови су одлетели? Пронађи на горњој слици лептирове којих нема на доњој и заокружи их. Колико је лептирова одлетело?

место за налепницу

Вежбање број 7. Пронађи пар

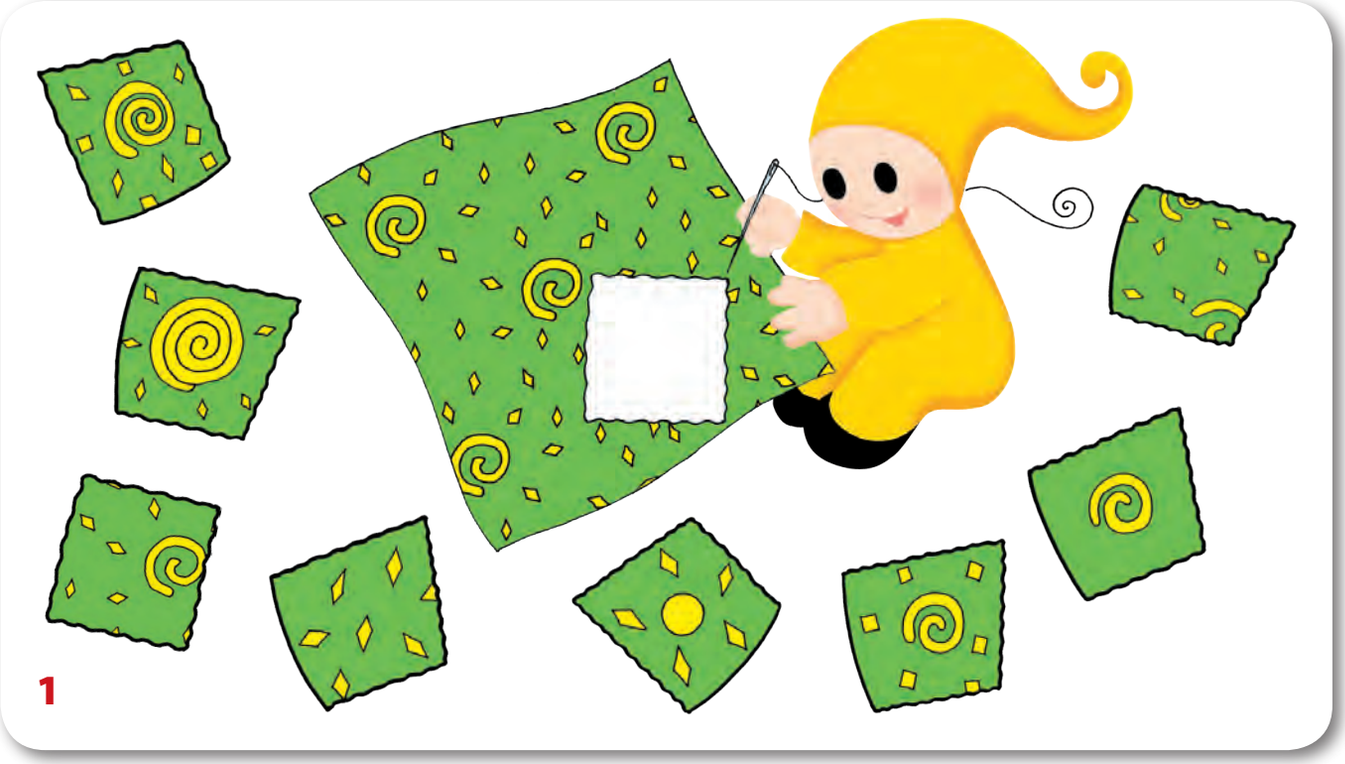

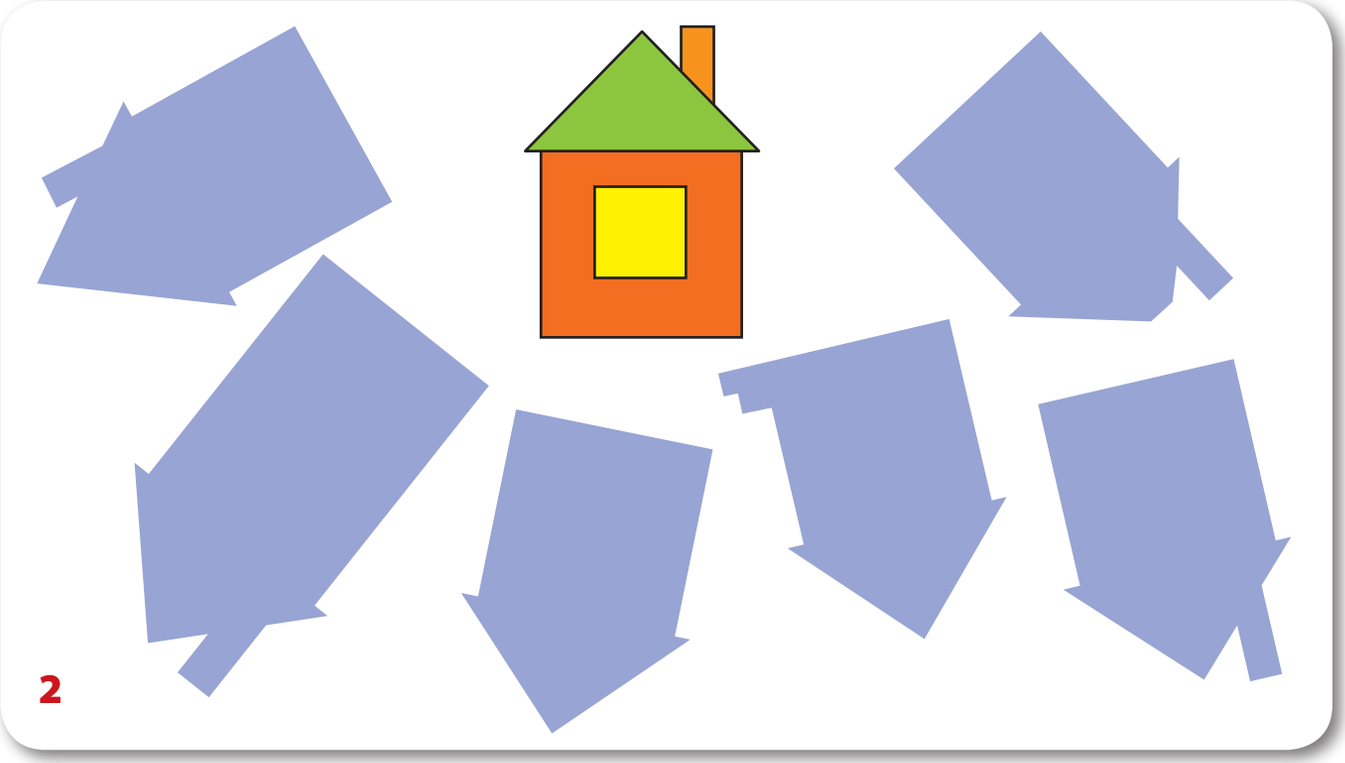

1. Помози патуљку да одабере одговарајућу закрпу за своју мараму и заокружи је. Зашто је баш та закрпа права?
2. Коју од ових сенки баца кућа у средини? Пронађи тачну сенку и заокружи је.

место за налепницу

Вежбање број 8. Именуј једном речју

1

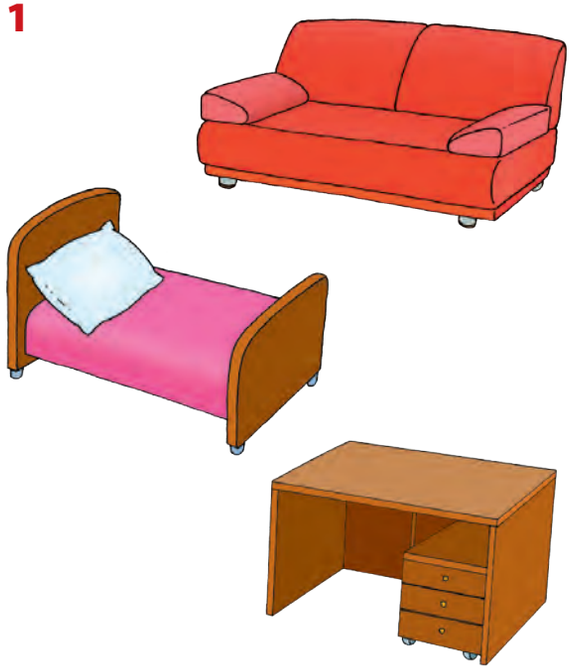

2

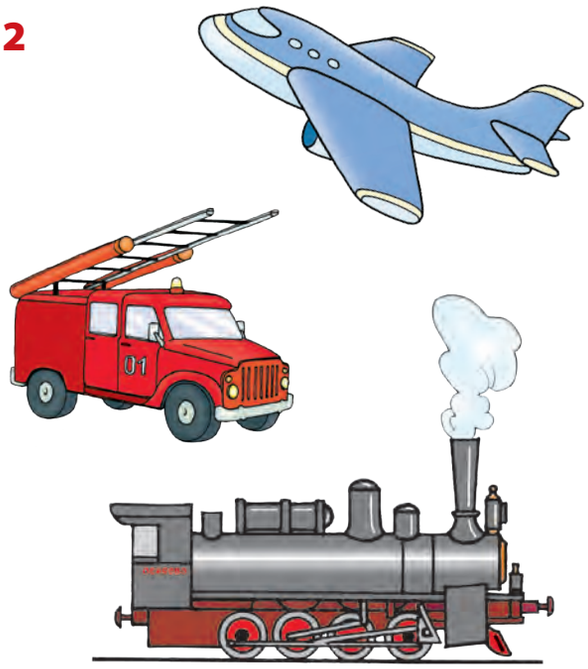

3

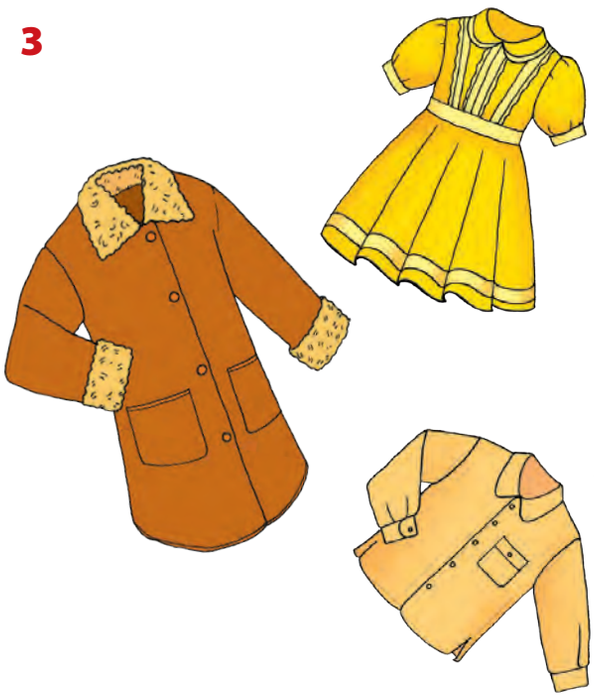

4

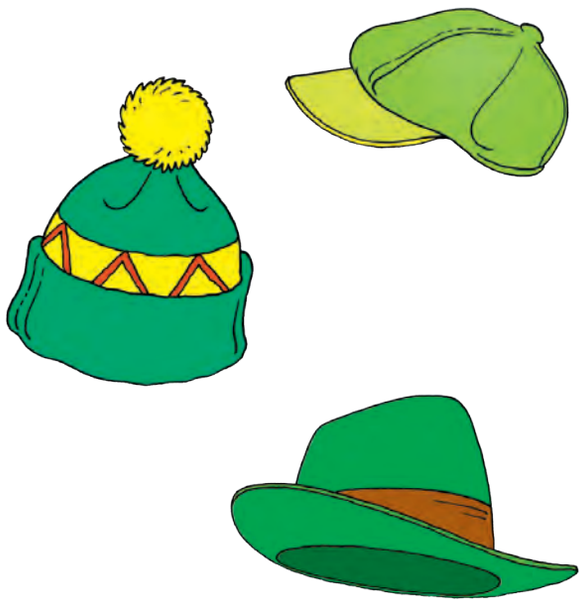

Сваку групу именуј једном речју. Размисли па свакој групи додај по још један предмет. У свакој групи пронађи предмет који по једној особини не припада тој групи, па га прецртај. Објасни зашто.

место за налепницу

кружића на доњем се увећава за 1, па у четвртој фигури треба да има 4 кружића, у петој 5 кружића. Према томе, на четвртом месту треба да буде круг са 4 кружића, а на петом квадрат са 5 кружића.

3. У доњој половини доњег броја кружића је увек за 1 мањи, а у горњој се увећава за 1. Према томе, четврта доња треба да има 4 кружића горе и 4 доле, а пета 5 у горњој и 4 у доњој половини.

Вежбанка бројеви 3

1. У сваком реду исправно и устрајно треба да постоје сви фигури. У другом реду устрајно недостаје жути квадрат, па та треба нацртати у празном пољу.

2. Дијагонално распоређене заставице су црвене, према томе треба нацртати плаву једну уместо заставицу.

3. У сваком ступцу су исте фигуре, с тим што се одлучно надоле мањи број у сваком наредном пољу увећава за 1. Према томе, у пољу на дну ступца треба нацртати 8 кружића.

4. У сваком реду, у првом и последњем пољу нацртане су по две и доњој половини фигуре у средњем пољу. Према томе, у празном пољу треба нацртати другу половину заставице.

5. У сваком реду, устрајно и водоравно, треба да постоје сви три кубиці. У последњем реду недостаје кубиці без доњег и десног. Та кубиці треба нацртати у празном пољу.

6. Збир бројева устрајно, водоравно и по дијагонали треба да буде 3. Према томе, у празном пољу пишемо број 0. Обавезно, заједно са децом, проверите колико је збир бројева у сваком реду. Ако је неисправно и да би деца томе рачунала, предложите му да се поново не испитује.

Вежбанка бројеви 4

На слици слева прикажане су животиње, у чему што су на горњој слици домаће животиње, а на доњој дивље.

Вежбанка бројеви 5

1. Овде је нацртан намештај. Сувишан предмет је то што се на кревету и клупу слаже, а на столу не.

2. Нацртана су свакодневна средства. Ваша је замисао зато што се слаже у кадарници свакодневе, а кошуља и вода у другој.

3. Овде је нацртана одећа. Сувишан предмет је капут зато што се не носи лети, а остала одећа је летња.

4. Ово су алати и алатке. Сувишан предмет је електрична капа зато што је она заиста, док се алати и алатке носе летња.

Вежбанка бројеви 6

1. Слаткиша је сувишан зато што је слаткиша кикирикија, а сви други на слици су воћни.

2. Поморанџа је сувишна јер је наранџаста, а сви остали на слици су жуте.

3. Сувишна је шкољка јер она спада у поврће, а сви остали на слици су воће.

4. Сувишан је пингвин јер је једини он живи, а сви остали на слици су биљке. Сви заједно, они припадају, називамо „слагалица".

Бројевима испод за слике 1 и 4 ученици треба нацртати своје кратке.

Вежбанка бројеви 7-8

1. Сувишан је Божић зато што је од стаклета, а остало посуђе је од метала.

2. Сувишна је паста јер су сви остали производи биљног.

Вежбанка бројеви 9-10

Познато је у свету оно што неће окренути, а од плодова са слике неће окренути Божић. Значе увек је Божићу. Ваше Ту је увек знак што неће окренути, а од преосталих плодова (поврћа и поморанџе) неће окренути поморанџа. Значе Ваше Ту је управо поморанџа. Дакле, Поморанџа је остао поврћа.

Вежбанка бројеви 11-12

Задовољна су обична деца и слонови и рибица и биља — обоје је лепо. И жолуда и зелена су прикладни за биљу, то ми је задовољно. И на лутљивости и у жолудима можеш да се пуниш. И жолуда и сенке служе за изградњу дрвета. И жолуда и кишобран увек чувају кишу.

Вежбанка бројеви 13-14

1. Лисица вуче између дубова и дрвета дубова расте то што јабука расте на дрвету јабука. У складу с тим логиком, замислите треба повезати с дечком зато што замислите расте на доле.

2. Лисица вуче између шаранова за скоре и скоре је то што шаранови помоћу кратких на скоровима. У складу с тим логиком, висле треба спојити са чамцем.